计算营第 8 天（3.29）

1、

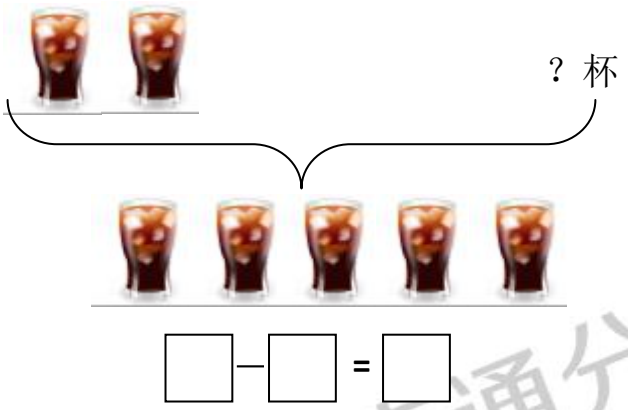

看图列算式。

□－□＝□

2、

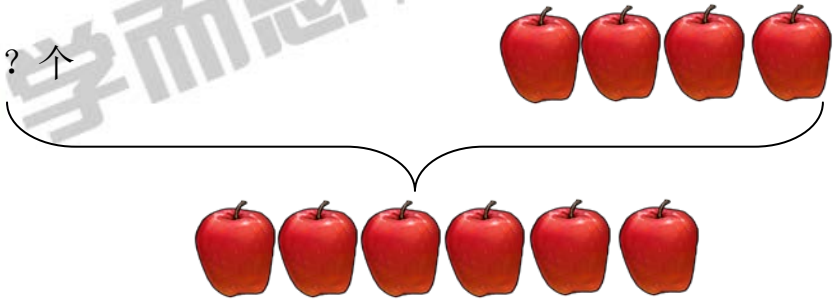

小九老师原来有 6 个苹果，被大圣老师吃掉了 4 个，还剩多少个？

□－□＝□

3、

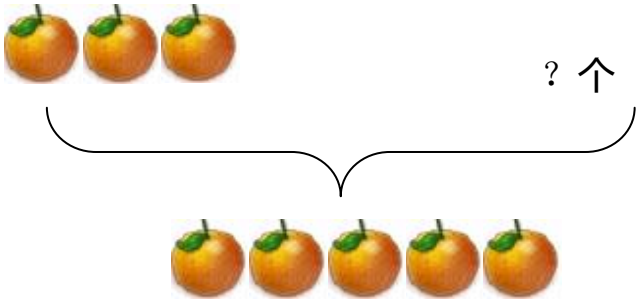

看图列算式。一共有 5 个橙子，拿出了 3 个，还有几个呢？

□－□＝□

学而思|南通分校

2018幼升小QQ交流群
小九老师微信，扫一扫添加