学　校

班　级

姓　名

学　号

注意事项：

1. 写清学校、姓名、班级、学号。
2. 书写工整，字迹清晰，卷面干净、整洁。

弥　封　线

第二单元测试卷

（时间：60 分钟　满分：100 分）

题　号	一	二	三	四	五	六	附加题	总　分
得　分								

一、看图回答问题。（32 分）

1.

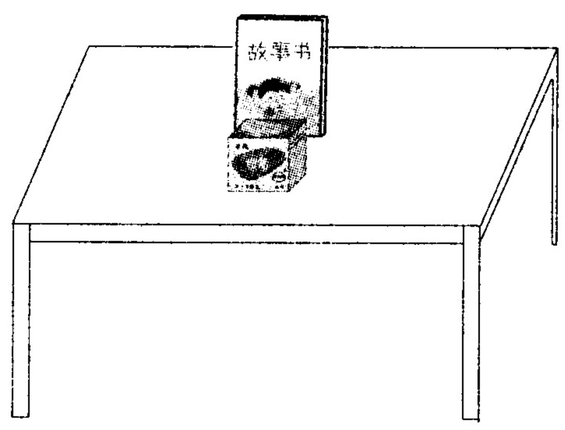

粉笔盒在故事书的（　　）面。

故事书在粉笔盒的（　　）面。

2.

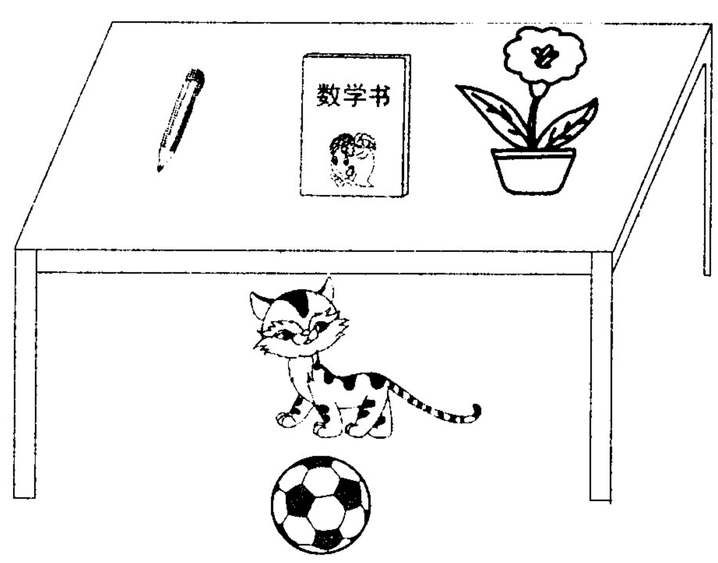

（1）猫在桌子的（　　）面，球在猫的（　　）面。

（2）数学书在花的（　　）边，在笔的（　　）边。

（3）猫在球的（　　）面，在数学书的（　　）面。

（4）桌子的下面有（　　）和（　　）。

3.

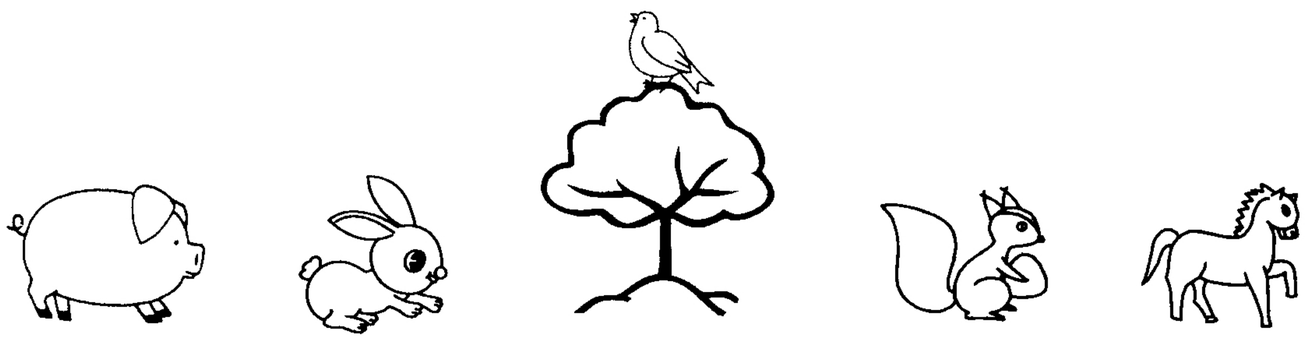

(1) 树在小鸟的（　　）面，小鸟在树的（　　）面。

(2) 小兔在松鼠的（　　）面，松鼠在小兔的（　　）面。

(3) 在最前面的是（　　），在最后面的是（　　）。

二、根据自己的实际情况判断对错。(4 分)

1. 我的手表戴在左手上。（　　）

2. 我用右手拿筷子。（　　）

三、看图圈一圈。(12 分)

1.

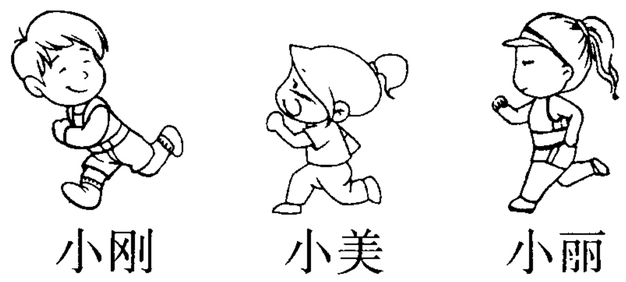

小美在小刚的（前　后）面。

小丽在小美的（前　后）面。

2.

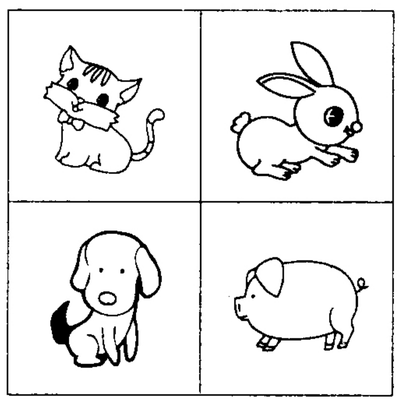

小兔在猪的（上　下）面。

小猪在小狗的（左　右）边。

3. 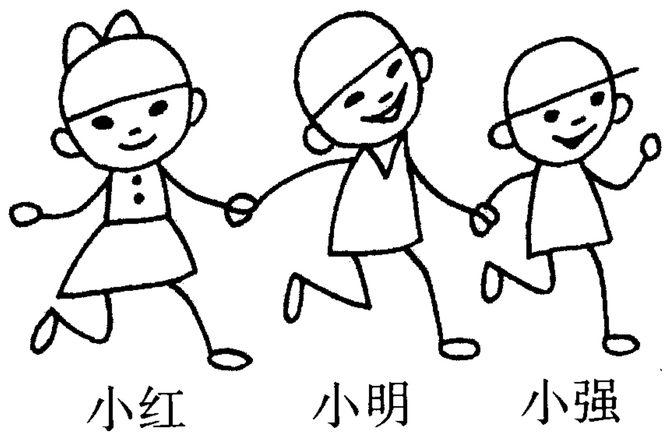

小强牵着小明的（左　右）手，

小红牵着小明的（左　右）手。

四、画一画。（14 分）

1.

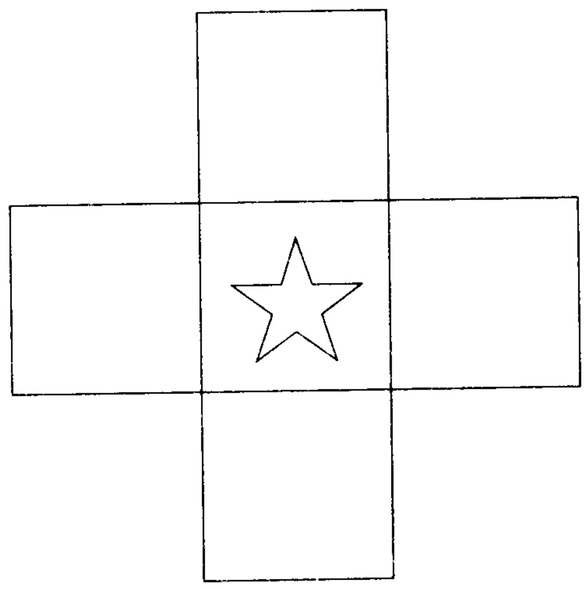

在☆的左边画○，右边画☽，上边画⚑，下边画□。

2.

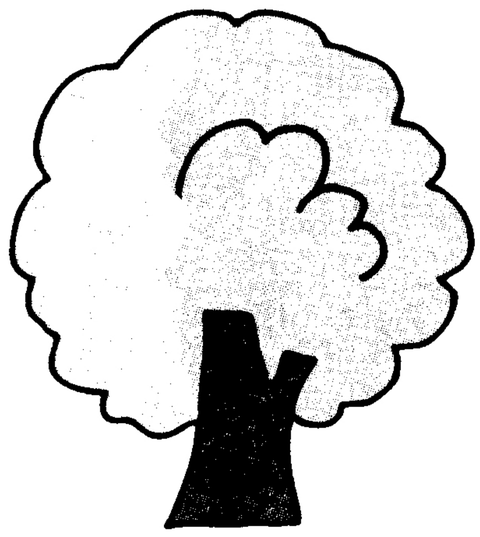

在树的上面画 1 个太阳，在树的下面画 2 个苹果，在树的右边画 2 朵小花。

五、想一想，圈一圈。（18 分）

讲台

小云	小伟	小敏
小浩	小红	小强
小乐	小刚	小天

1. 小红在（小伟　小刚）的前面，小浩在（小云　小乐）的后面。

2. 小乐在小刚的（左　右）边，小敏在小伟的（左　右）边。

3. 小刚的右边是（小乐　小天），小红的左边是（小浩　小强）。

六、按要求摆一摆，填一填。（20 分）

① 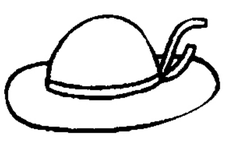 　② 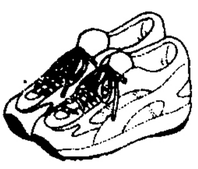 　③ 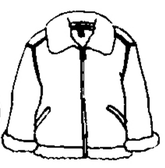 　④ 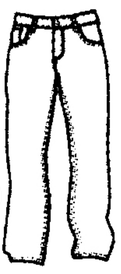

1. 裤子在鞋的上面。

2. 上衣在裤子的上面。

3.

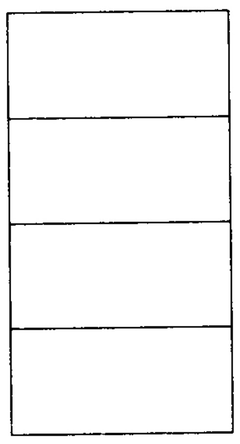

帽子的下面是上衣。

附加题。（10 分）

把 1、2、3、4、5 这五个数按下面的要求排列。

1 在 3 前面、4 的后面。

2 写在 4 后面、1 前面。

5 写在 2 后面、3 前面。

5 不能写在第 3 个。

弥　封　线