②请看清题意后仔细作答。
③请书写工整，保持卷面整洁。
填写栏
学校_____
班级_____
姓名_____
Ⓐ卷：基础知识巩固
Ⓑ卷：重点难点突破
弥 封 线

第六单元达标测试卷

(A卷)

时间：60 分钟

满分：100 分　　**日积月累：** 草长莺飞　左顾右盼　惩前毖后　虎头蛇尾　叶公好龙

题号	一	二	三	四	五	六	七	总分
得分								

shǔ yi shǔ　xiě yi xiě

一、数一数，写一写。(8分)

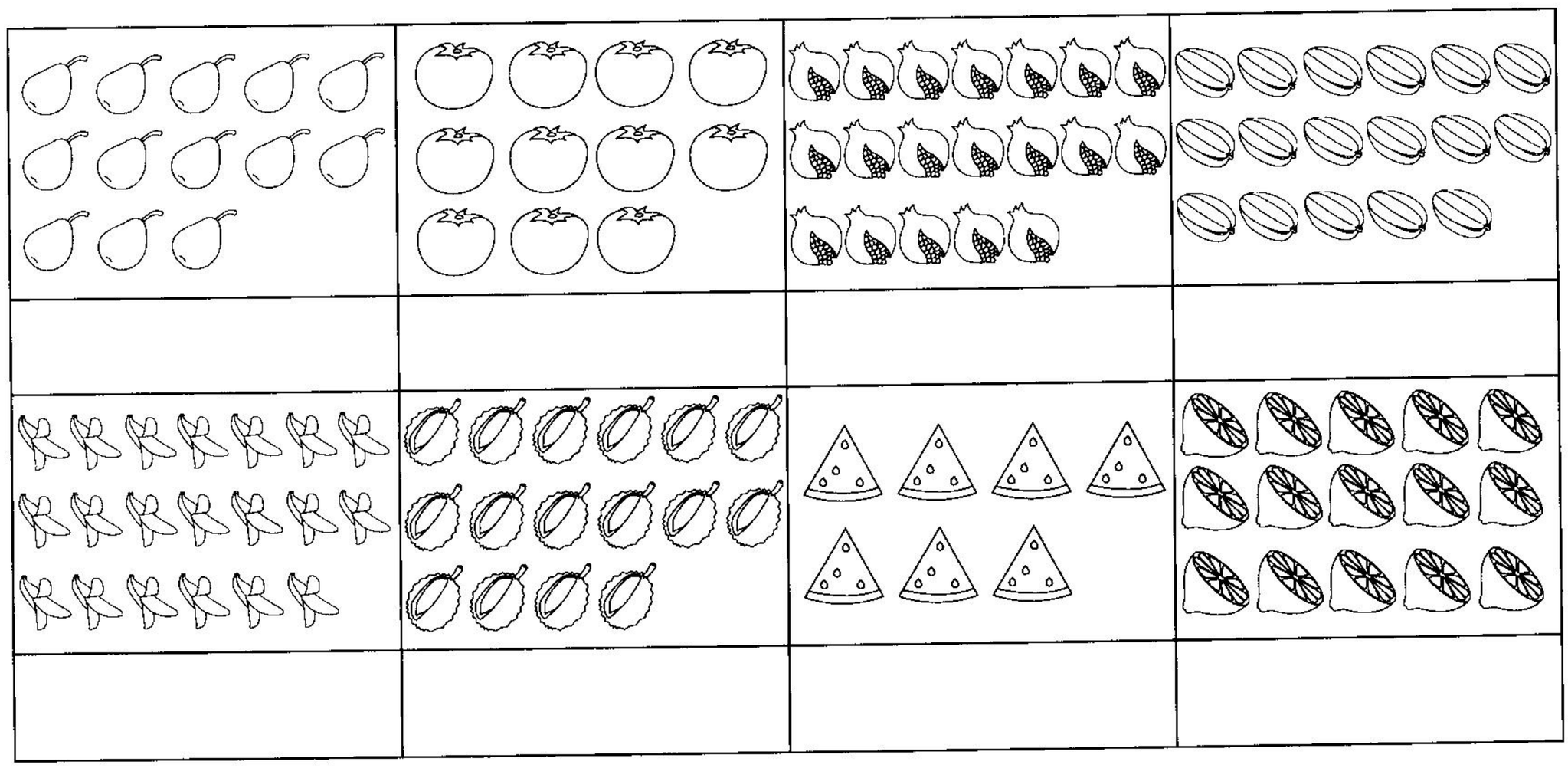

kàn yi kàn　tián yi tián

二、看一看，填一填。(16分)

1.1 个十和 1 个一组成(　　)；2 个十是(　　)。

2.14 是由(　　)个十和(　　)个一组成的。

3.一个两位数的十位上的数是 1，个位上的数是 9，这个数是(　　)；这个数读作(　　)，由(　　)个十和(　　)个一组成。

4.15 的十位上的数是(　　)，个位上的数是(　　)。

5.被减数是 17，减数是 7，差是(　　)。

6.算式 13+7 中,加数是(　　)和(　　),和是(　　)。

7.在数字 12 中,1 表示 1 个(　　),2 表示 2 个(　　)。

suàn yi suàn　dá yi dá

三、算一算,答一答。(21分)

1.比一比,在○里填“<”“>”或“=”。(9分)

19−6 ○ 9	10+5 ○ 15	15−4 ○ 8
14+2 ○ 17	15−1 ○ 4	19−8 ○ 13−1
13+2 ○ 15	15+5 ○ 19	6+10 ○ 13

2.算一算,在○里填“+”或“−”。(12分)

12 ○ 3=15	17 ○ 4=13	8 ○ 2 ○ 5=15
10 ○ 7=17	16 ○ 10=6	15 ○ 3 ○ 2=10
15 ○ 4=19	14 ○ 10=4	14 ○ 4 ○ 5=13

suàn yi suàn　lián yi lián

四、算一算,连一连。(10分)

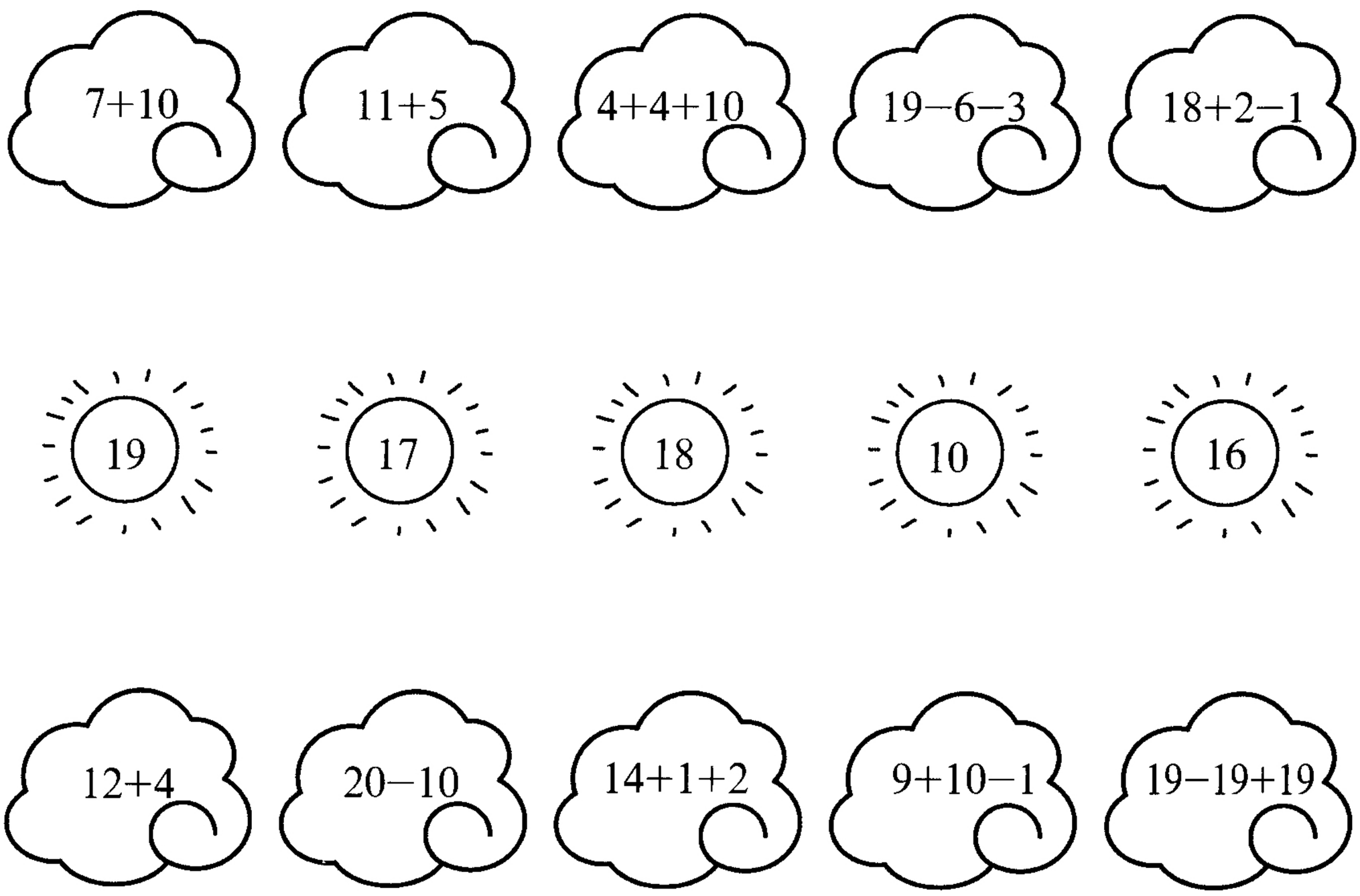

xià miàn sì zǔ shù zhōng yǒu yì zǔ de guī lǜ yǔ zhòng bù tóng qǐng bǎ tā zhǎo

五、下面四组数中，有一组的规律与众不同，请把它找

chu lai zàihòumiàndekuòhào li huà

出来，在后面的括号里画“✓”。(4分)

第一组	7、8、9、10、11	(　　)
第二组	11、12、13、14、15	(　　)
第三组	12、14、16、18、20	(　　)
第四组	1、2、3、4、5	(　　)
第五组	15、16、17、18、19	(　　)

liè shì jì suàn

六、列式计算。(32分)

1.

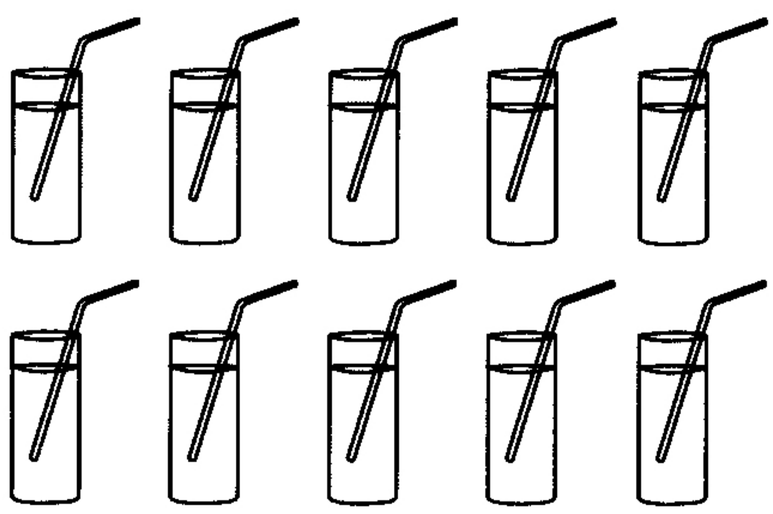

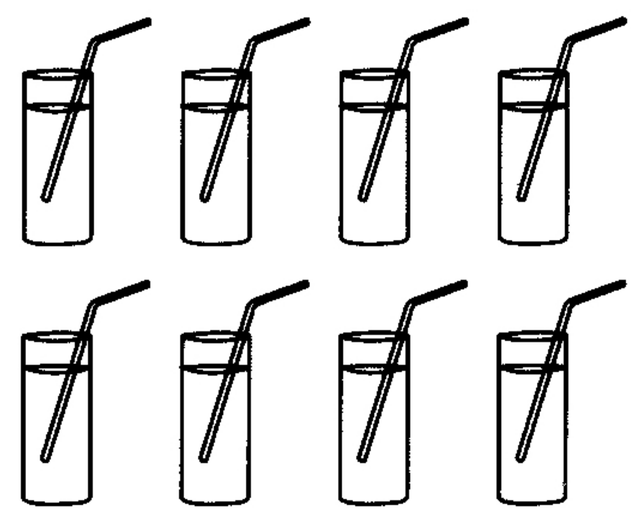

看图列4个等式。(8分)

□ ○ □ = □　　□ ○ □ = □

□ ○ □ = □　　□ ○ □ = □

2.老师给了小风 [3] ，[7] ，[10] ，[13] 四张卡片，他应该怎么任选3张写出2道加法算式和2道减法算式？(8分)

_____　　_____

_____　　_____

3.

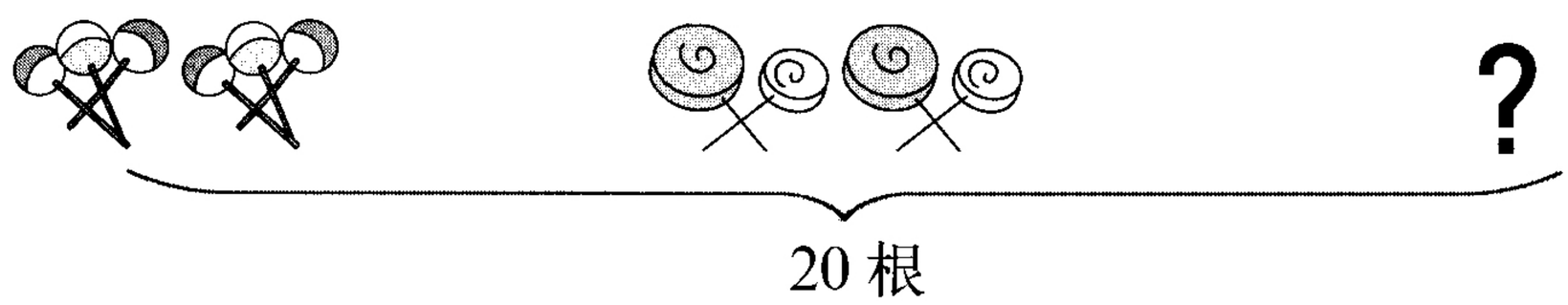

问号代表几根棒棒糖？（8分）

4.游乐园原来有 18 个气球，不小心飞走了 8 个，后来又买了 6 个。游乐园现在有多少个气球？（8分）

fā sàn sī wéi

七、发散思维。（9分）

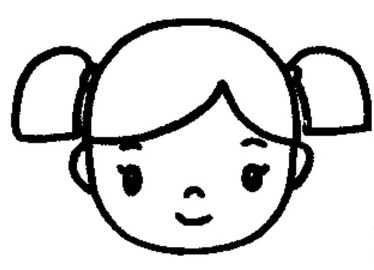

10 月 12 日　星期六

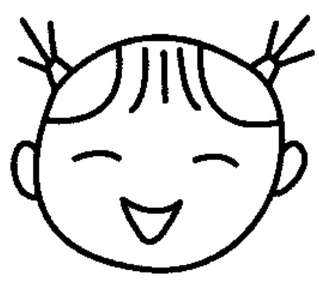

姐姐

今天妈妈有事，不能带我们去游乐园了。要推迟到下个周六。

妹妹

真正去游乐园的日期是几月几日？